ES3 Mettons-nous d'accord !

A l'aide de ton *Aide-mémoire*, complète le tableau ci-dessous.

Notations conventionnelles	Dessin
	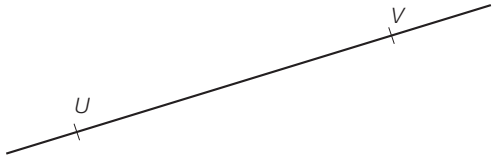
	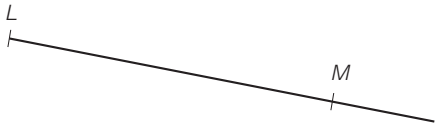
$e \mathbin{//} f$	
	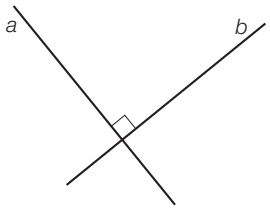
	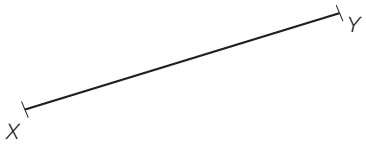
Une droite t Un point $R \in t$ (R appartient à t) Un point $S \notin t$ (S n'appartient pas à t)	
$\widehat{MON} = 50°$	

© CIIP – LEP, 2011